Activité : *Quadrilatères*

Cliquez sur «Déplacer» **à chaque fois** qu'une manipulation est terminée !

Exercice 1 :

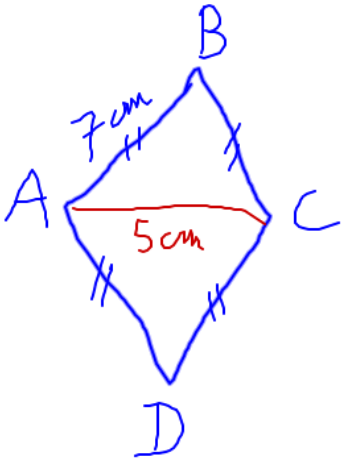

On veut tracer un losange ABCD tel que

AC = 5 cm et AB = 7 cm.

1) Placez un point A puis tracer le segment [AC] de 5 cm avec le bouton «Segment de longueur donnée».

2) Tracez le cercle de centre A et de rayon 7 cm (bouton «Cercle centre-rayon») et le cercle de centre C et de rayon 7 cm.

3) Placez les point B et D aux deux intersections des cercles.

4) Cachez sans effacer, le segment [AC] et les cercles (clic droit « afficher objet »).

5) Tracez le losange ABCD avec le bouton «Polygone» en violet.

Déplacez votre figure dans un coin de l'écran pour laisser de la place à côté pour tracer la figure suivante.

Exercice 2 :

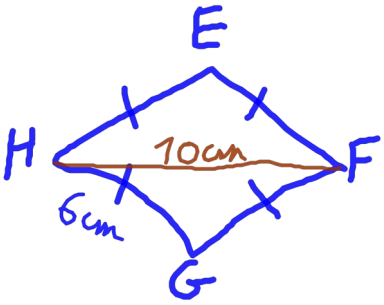

Tracez le losange EFGH tel que GH = 6 cm et HF = 10 cm.

Exercice 3 :

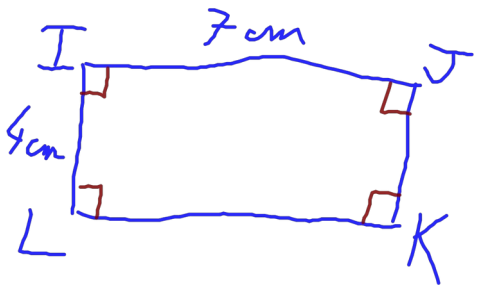

On veut tracer un rectangle IJKL tel que

IJ = 7 cm et IL = 4 cm.

1) Tracez un segment [IJ] de 7 cm.

2) Tracez la perpendiculaire à [IJ] passant par I (bouton « perpendiculaire »)

3) Tracez le cercle de centre I et de rayon 4 cm.

4)

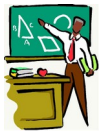

Placez le point L à l'intersection du cercle et de la perpendiculaire.

5) Tracez la perpendiculaire à [IJ] passant par J.

6) Tracez la perpendiculaire à (IL) passant par L.

7)

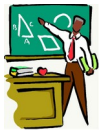

Placez le point K à l'intersection des deux dernières droites.

8) Cachez sans effacer, toutes les droites, le segment et le cercle.

(clic droit « afficher objet »).

9)

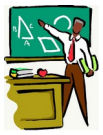

Finissez en traçant le rectangle avec le bouton « polygone ».

Déplacez votre figure dans un coin de l'écran pour laisser de la place à côté pour tracer la figure suivante.

Exercice 4 :

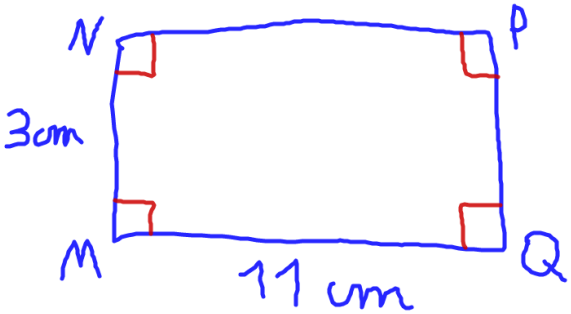

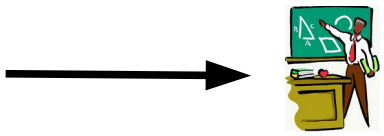

Tracez le rectangle MNPQ tel que

MN = 3 cm et MQ = 11 cm.

Déplacez votre figure dans un coin de l'écran pour laisser de la place à côté pour tracer la figure suivante.

Exercice 5 :

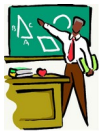

Tracez un carré de côté 8 cm. →

Enregistrez vos figures dans l'ordinateur.
Stockez ensuite le fichier dans votre porte-document de cybercollège.

Pour les rapides :

Tracer un losange ABCD tel que AC = 15 cm et AB = 8,5 cm.

Tracer les deux diagonales et nommer O le point d'intersection.

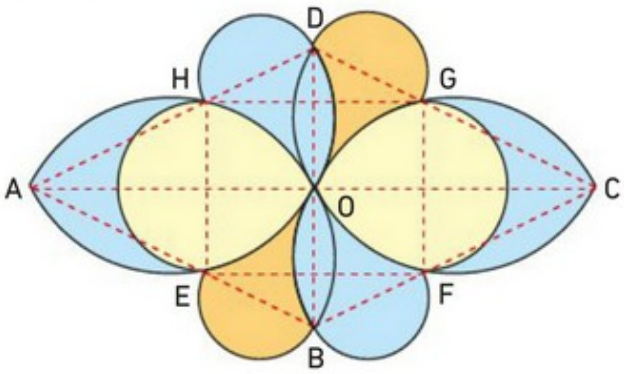

Comme sur le modèle, construire à l'intérieur du losange quatre demi-cercles dont les diamètres sont les côtés du losange.

Ces demi-cercles coupent les côtés du losange pour former un rectangle EFGH.

A l'extérieur du rectangle, construire deux demi-cercles de diamètres [EH] et [FG].

A l'extérieur du losange, construire quatre demi-cercles de diamètres [EB], [BF], [HD] et [DG].